Московский Государственный Технический Университет им. Н.Э. Баумана
Факультет “Фундаментальные науки”
Кафедра “Высшая математика”

Аналитическая геометрия

Модуль 1. Матричная алгебра. Векторная алгебра

Лекция 1.5

к.ф.-м.н. Меньшова И.В.

Векторное произведение векторов

Векторное произведение векторов

Определение

Три некомпланарных вектора $\vec{a}$, $\vec{b}$, $\vec{c}$, взятые в указанном порядке, образуют **правую тройку**, если с конца третьего вектора $\vec{c}$ кратчайший поворот от первого вектора $\vec{a}$ ко второму вектору $\vec{b}$ виден совершающимся против часовой стрелки, и **левую**, если по часовой.

Векторное произведение векторов

Правая тройка

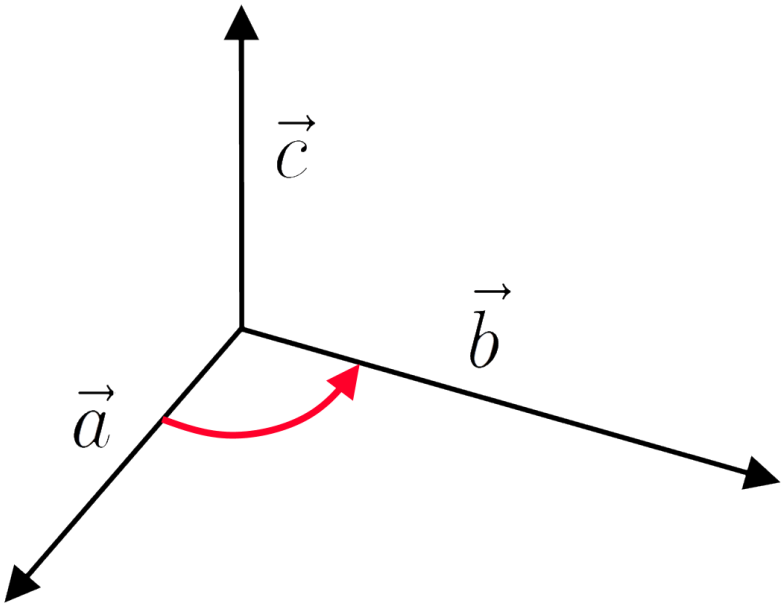

Левая тройка

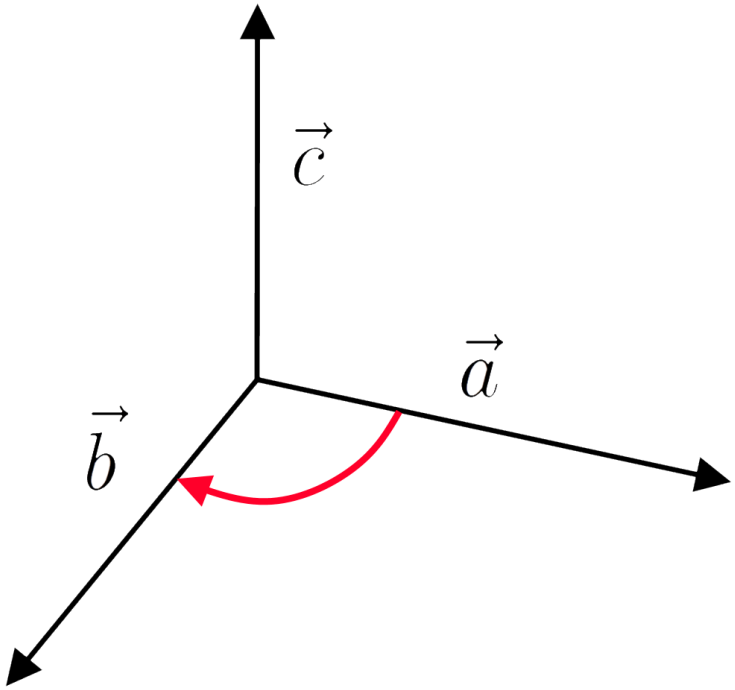

Векторное произведение векторов

Так как три некомпланарных вектора образуют базис в пространстве, то все базисы в пространстве делятся на два класса:

Векторное произведение векторов

Так как три некомпланарных вектора образуют базис в пространстве, то все базисы в пространстве делятся на два класса:

(1) **класс правых базисов,**

(2) **класс левых базисов.**

Векторное произведение векторов

Так как три некомпланарных вектора образуют базис в пространстве, то все базисы в пространстве делятся на два класса:

(1) **класс правых базисов,**

(2) **класс левых базисов.**

Класс, к которому относится фиксированный базис, определяет его **ориентацию**.

Векторное произведение векторов

Определение

Векторным произведением вектора $\vec{a}$ на вектор $\vec{b}$ называется вектор $\vec{c}$, который удовлетворяет условиям:

Векторное произведение векторов

Определение

Векторным произведением вектора $\vec{a}$ на вектор $\vec{b}$ называется вектор $\vec{c}$, который удовлетворяет условиям:

1) $\vec{c} \perp \vec{a}$ и $\vec{c} \perp \vec{b}$;

Векторное произведение векторов

Определение

Векторным произведением вектора $\vec{a}$ на вектор $\vec{b}$ называется вектор $\vec{c}$, который удовлетворяет условиям:

1) $\vec{c} \perp \vec{a}$ и $\vec{c} \perp \vec{b}$;

2) $|\vec{c}| = |\vec{a}| \cdot |\vec{b}| \cdot \sin(\widehat{\vec{a}, \vec{b}})$;

Векторное произведение векторов

Определение

Векторным произведением вектора $\vec{a}$ на вектор $\vec{b}$ называется вектор $\vec{c}$, который удовлетворяет условиям:

1) $\vec{c} \perp \vec{a}$ и $\vec{c} \perp \vec{b}$;

2) $|\vec{c}| = |\vec{a}| \cdot |\vec{b}| \cdot \sin(\widehat{\vec{a}, \vec{b}})$;

3) векторы $\vec{a}$, $\vec{b}$ и $\vec{c}$ образуют правую тройку.

Векторное произведение векторов

Определение

Векторным произведением вектора $\vec{a}$ на вектор $\vec{b}$ называется вектор $\vec{c}$, который удовлетворяет условиям:

1) $\vec{c} \perp \vec{a}$ и $\vec{c} \perp \vec{b}$;

2) $|\vec{c}| = |\vec{a}| \cdot |\vec{b}| \cdot \sin(\widehat{\vec{a}, \vec{b}})$;

3) векторы $\vec{a}$, $\vec{b}$ и $\vec{c}$ образуют правую тройку.

Обозначение: $\vec{a} \times \vec{b}$ или $[\vec{a}, \vec{b}]$.

Векторное произведение векторов

Алгебраические свойства:

Векторное произведение векторов

Алгебраические свойства:

1) антикоммутативный закон

$$\vec{a} \times \vec{b} = -(\vec{b} \times \vec{a}),$$

Векторное произведение векторов

Алгебраические свойства:

1) антикоммутативный закон

$$\vec{a} \times \vec{b} = -(\vec{b} \times \vec{a}),$$

2) дистрибутивный закон

$$\vec{a} \times (\vec{b} + \vec{c}) = \vec{a} \times \vec{b} + \vec{a} \times \vec{c},$$

Векторное произведение векторов

Алгебраические свойства:

1) антикоммутативный закон

$$\vec{a} \times \vec{b} = -(\vec{b} \times \vec{a}),$$

2) дистрибутивный закон

$$\vec{a} \times (\vec{b} + \vec{c}) = \vec{a} \times \vec{b} + \vec{a} \times \vec{c},$$

3) ассоциативный закон относительно числового множителя

$$(\lambda\vec{a}) \times \vec{b} = \vec{a} \times (\lambda\vec{b}) = \lambda(\vec{a} \times \vec{b}),\ \lambda \in R.$$

Векторное произведение векторов

Геометрическое свойство:

Векторное произведение векторов

Геометрическое свойство:

Векторное произведение двух векторов равняется нулевому вектору тогда и только тогда, когда эти векторы коллинеарны,

Векторное произведение векторов

Геометрическое свойство:

Векторное произведение двух векторов равняется нулевому вектору тогда и только тогда, когда эти векторы коллинеарны, т.е.

$$\vec{a} \times \vec{b} = \vec{0} \Leftrightarrow \vec{a} \parallel \vec{b}.$$

Векторное произведение векторов

Теорема (векторное произведение в координатной форме)

Векторное произведение векторов

Теорема (векторное произведение в координатной форме)

Пусть заданы два вектора

$$\vec{a} = (a_x, a_y, a_z) \text{ и } \vec{b} = (b_x, b_y, b_z).$$

Векторное произведение векторов

Теорема (векторное произведение в координатной форме)

Пусть заданы два вектора

$$\vec{a} = (a_x, a_y, a_z) \text{ и } \vec{b} = (b_x, b_y, b_z).$$

Тогда

$$\vec{a} \times \vec{b} = \begin{vmatrix} \vec{i} & \vec{j} & \vec{k} \\ a_x & a_y & a_z \\ b_x & b_y & b_z \end{vmatrix}$$

Векторное произведение векторов

Теорема (векторное произведение в координатной форме)

Пусть заданы два вектора

$$\vec{a} = (a_x, a_y, a_z) \text{ и } \vec{b} = (b_x, b_y, b_z).$$

Тогда

$$\vec{a} \times \vec{b} = \begin{vmatrix} \vec{i} & \vec{j} & \vec{k} \\ a_x & a_y & a_z \\ b_x & b_y & b_z \end{vmatrix} =$$

$$=$$

Векторное произведение векторов

Теорема (векторное произведение в координатной форме)

Пусть заданы два вектора

$$\vec{a} = (a_x, a_y, a_z) \text{ и } \vec{b} = (b_x, b_y, b_z).$$

Тогда

$$\vec{a} \times \vec{b} = \begin{vmatrix} \vec{i} & \vec{j} & \vec{k} \\ a_x & a_y & a_z \\ b_x & b_y & b_z \end{vmatrix} =$$

$$= \vec{i}$$

Векторное произведение векторов

Теорема (векторное произведение в координатной форме)

Пусть заданы два вектора

$$\vec{a} = (a_x, a_y, a_z) \text{ и } \vec{b} = (b_x, b_y, b_z).$$

Тогда

$$\vec{a} \times \vec{b} = \begin{vmatrix} \vec{i} & \vec{j} & \vec{k} \\ a_x & a_y & a_z \\ b_x & b_y & b_z \end{vmatrix} =$$

$$= \vec{i}$$

Векторное произведение векторов

Теорема (векторное произведение в координатной форме)

Пусть заданы два вектора

$$\vec{a} = (a_x, a_y, a_z) \text{ и } \vec{b} = (b_x, b_y, b_z).$$

Тогда

$$\vec{a} \times \vec{b} = \begin{vmatrix} \vec{i} & \vec{j} & \vec{k} \\ a_x & a_y & a_z \\ b_x & b_y & b_z \end{vmatrix} =$$

$$= \vec{i} \cdot \begin{vmatrix} a_y & a_z \\ b_y & b_z \end{vmatrix}$$

Векторное произведение векторов

Теорема (векторное произведение в координатной форме)

Пусть заданы два вектора

$$\vec{a} = (a_x, a_y, a_z) \text{ и } \vec{b} = (b_x, b_y, b_z).$$

Тогда

$$\vec{a} \times \vec{b} = \begin{vmatrix} \vec{i} & \vec{j} & \vec{k} \\ a_x & a_y & a_z \\ b_x & b_y & b_z \end{vmatrix} =$$

$$= \vec{i} \cdot \begin{vmatrix} a_y & a_z \\ b_y & b_z \end{vmatrix} - \vec{j}$$

Векторное произведение векторов

Теорема (векторное произведение в координатной форме)

Пусть заданы два вектора

$$\vec{a} = (a_x, a_y, a_z) \text{ и } \vec{b} = (b_x, b_y, b_z).$$

Тогда

$$\vec{a} \times \vec{b} = \begin{vmatrix} \vec{i} & \vec{j} & \vec{k} \\ a_x & a_y & a_z \\ b_x & b_y & b_z \end{vmatrix} =$$

$$= \vec{i} \cdot \begin{vmatrix} a_y & a_z \\ b_y & b_z \end{vmatrix} - \vec{j}$$

Векторное произведение векторов

Теорема (векторное произведение в координатной форме)

Пусть заданы два вектора

$$\vec{a} = (a_x, a_y, a_z) \text{ и } \vec{b} = (b_x, b_y, b_z).$$

Тогда

$$\vec{a} \times \vec{b} = \begin{vmatrix} \vec{i} & \vec{j} & \vec{k} \\ a_x & a_y & a_z \\ b_x & b_y & b_z \end{vmatrix} =$$

$$= \vec{i} \cdot \begin{vmatrix} a_y & a_z \\ b_y & b_z \end{vmatrix} - \vec{j} \cdot \begin{vmatrix} a_x & a_z \\ b_x & b_z \end{vmatrix}$$

Векторное произведение векторов

Теорема (векторное произведение в координатной форме)

Пусть заданы два вектора

$$\vec{a} = (a_x, a_y, a_z) \text{ и } \vec{b} = (b_x, b_y, b_z).$$

Тогда

$$\vec{a} \times \vec{b} = \begin{vmatrix} \vec{i} & \vec{j} & \vec{k} \\ a_x & a_y & a_z \\ b_x & b_y & b_z \end{vmatrix} =$$

$$= \vec{i} \cdot \begin{vmatrix} a_y & a_z \\ b_y & b_z \end{vmatrix} - \vec{j} \cdot \begin{vmatrix} a_x & a_z \\ b_x & b_z \end{vmatrix} + \vec{k}$$

Векторное произведение векторов

Теорема (векторное произведение в координатной форме)

Пусть заданы два вектора

$$\vec{a} = (a_x, a_y, a_z) \text{ и } \vec{b} = (b_x, b_y, b_z).$$

Тогда

$$\vec{a} \times \vec{b} = \begin{vmatrix} \vec{i} & \vec{j} & \vec{k} \\ a_x & a_y & a_z \\ b_x & b_y & b_z \end{vmatrix} =$$

$$= \vec{i} \cdot \begin{vmatrix} a_y & a_z \\ b_y & b_z \end{vmatrix} - \vec{j} \cdot \begin{vmatrix} a_x & a_z \\ b_x & b_z \end{vmatrix} + \vec{k}$$

Векторное произведение векторов

Теорема (векторное произведение в координатной форме)

Пусть заданы два вектора

$$\vec{a} = (a_x, a_y, a_z) \text{ и } \vec{b} = (b_x, b_y, b_z).$$

Тогда

$$\vec{a} \times \vec{b} = \begin{vmatrix} \vec{i} & \vec{j} & \vec{k} \\ a_x & a_y & a_z \\ b_x & b_y & b_z \end{vmatrix} =$$

$$= \vec{i} \cdot \begin{vmatrix} a_y & a_z \\ b_y & b_z \end{vmatrix} - \vec{j} \cdot \begin{vmatrix} a_x & a_z \\ b_x & b_z \end{vmatrix} + \vec{k} \cdot \begin{vmatrix} a_x & a_y \\ b_x & b_y \end{vmatrix}.$$

Векторное произведение векторов

Теорема (векторное произведение в координатной форме)

Пусть заданы два вектора

$$\vec{a} = (a_x, a_y, a_z) \text{ и } \vec{b} = (b_x, b_y, b_z).$$

Тогда

$$\vec{a} \times \vec{b} = \begin{vmatrix} \vec{i} & \vec{j} & \vec{k} \\ a_x & a_y & a_z \\ b_x & b_y & b_z \end{vmatrix} =$$

$$= \vec{i} \cdot \begin{vmatrix} a_y & a_z \\ b_y & b_z \end{vmatrix} - \vec{j} \cdot \begin{vmatrix} a_x & a_z \\ b_x & b_z \end{vmatrix} + \vec{k} \cdot \begin{vmatrix} a_x & a_y \\ b_x & b_y \end{vmatrix}.$$

Векторное произведение векторов

Геометрический смысл:

Векторное произведение векторов

Геометрический смысл:

Построим на векторах $\vec{a}$ и $\vec{b}$ параллелограмм:

Векторное произведение векторов

Геометрический смысл:

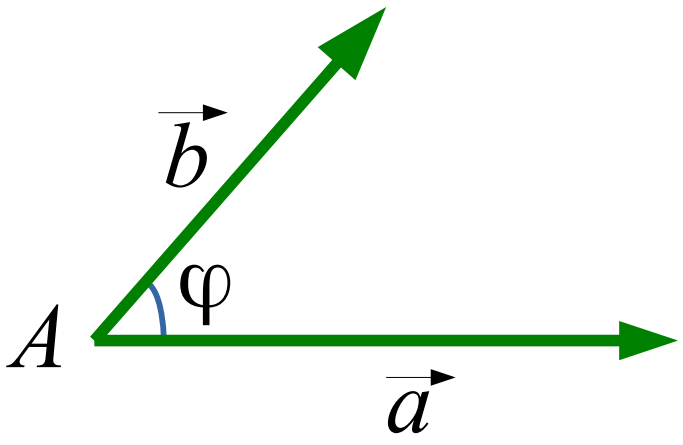

Построим на векторах $\vec{a}$ и $\vec{b}$ параллелограмм:

Векторное произведение векторов

Геометрический смысл:

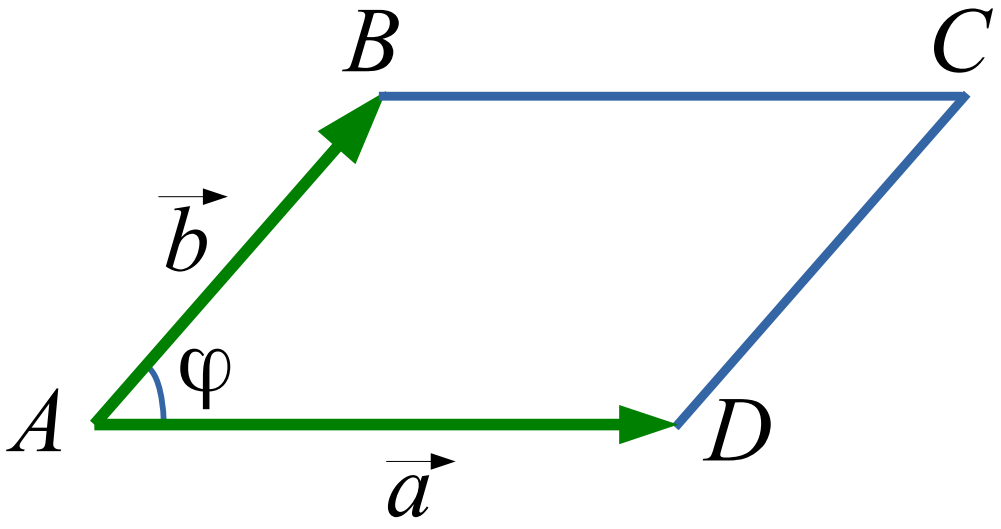

Построим на векторах $\vec{a}$ и $\vec{b}$ параллелограмм:

Векторное произведение векторов

Геометрический смысл:

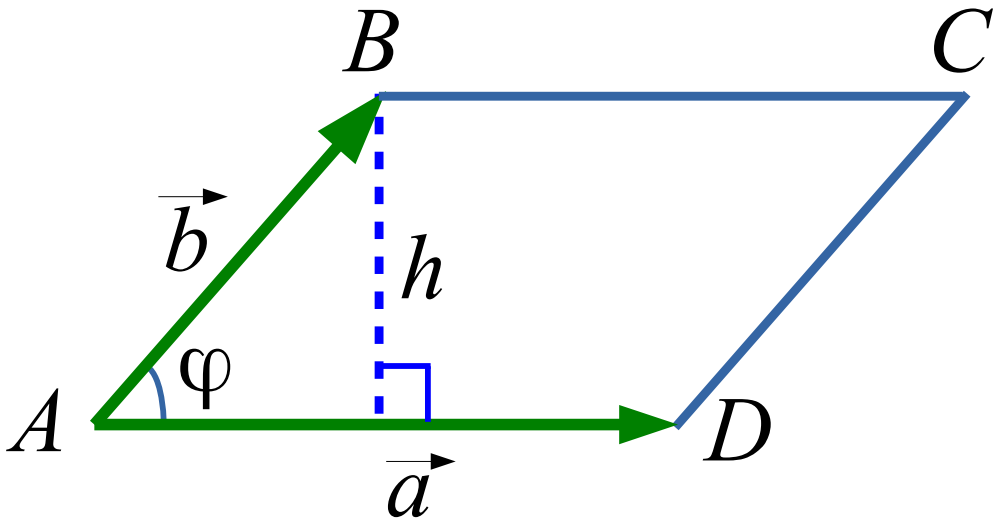

Построим на векторах $\vec{a}$ и $\vec{b}$ параллелограмм:

Векторное произведение векторов

Геометрический смысл:

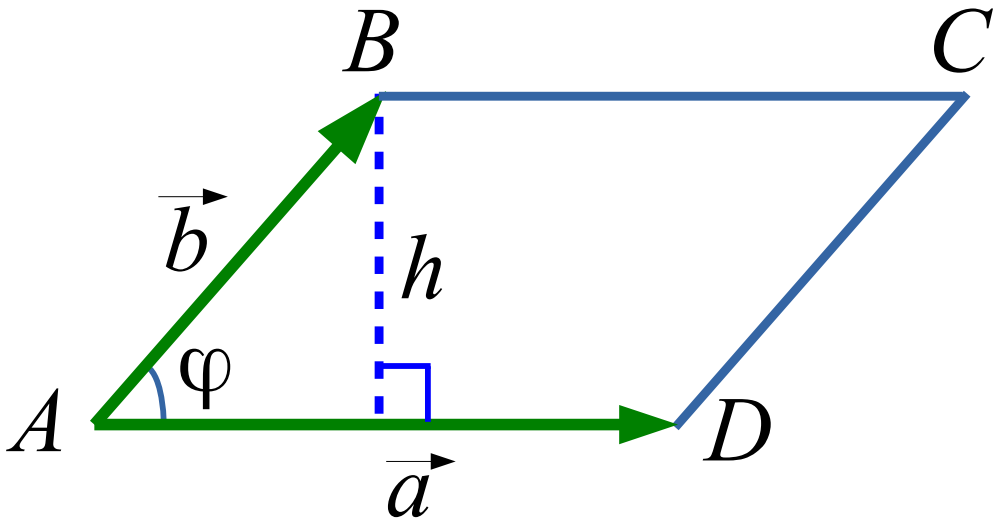

Построим на векторах $\vec{a}$ и $\vec{b}$ параллелограмм:

S_{ABCD}

Векторное произведение векторов

Геометрический смысл:

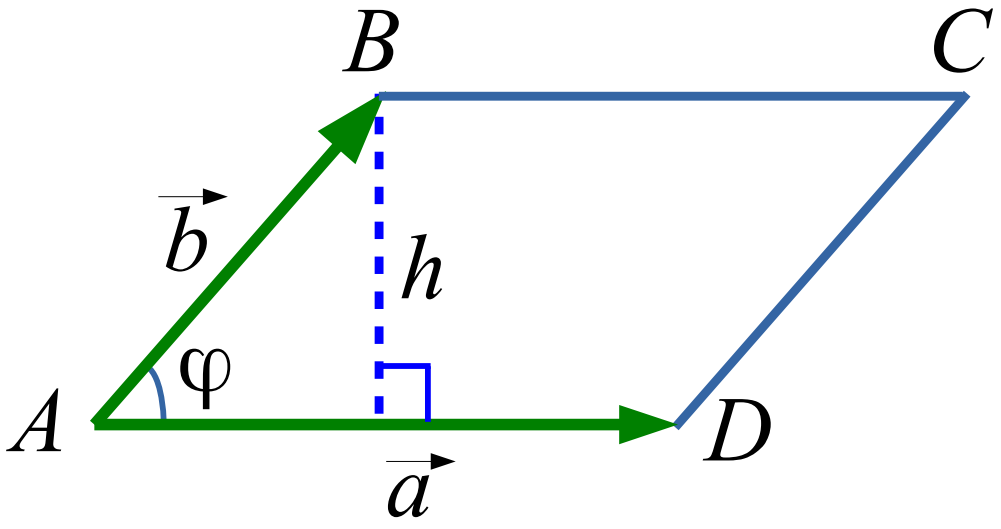

Построим на векторах $\vec{a}$ и $\vec{b}$ параллелограмм:

$$S_{ABCD} = AD \cdot h$$

Векторное произведение векторов

Геометрический смысл:

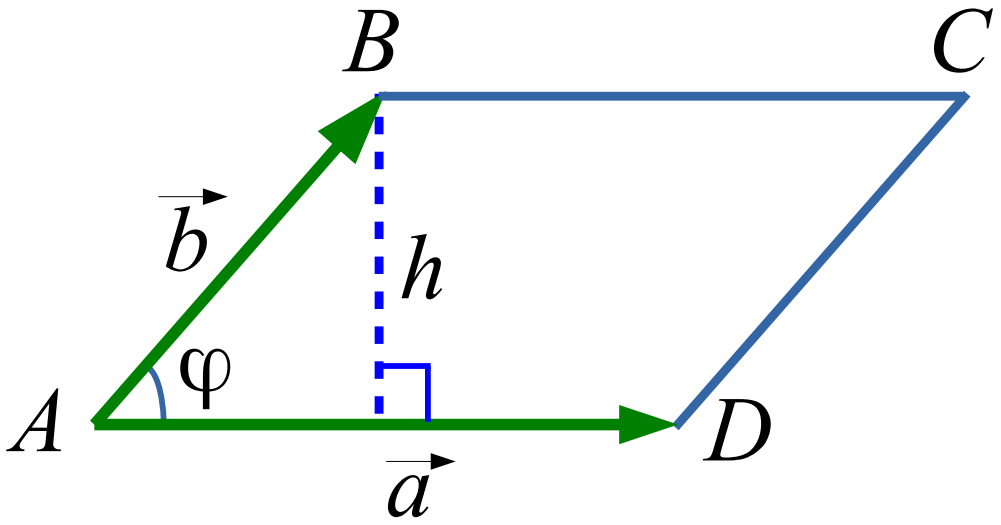

Построим на векторах $\vec{a}$ и $\vec{b}$ параллелограмм:

$$S_{ABCD} = AD \cdot h = AD \cdot AB \cdot \sin\varphi$$

Векторное произведение векторов

Геометрический смысл:

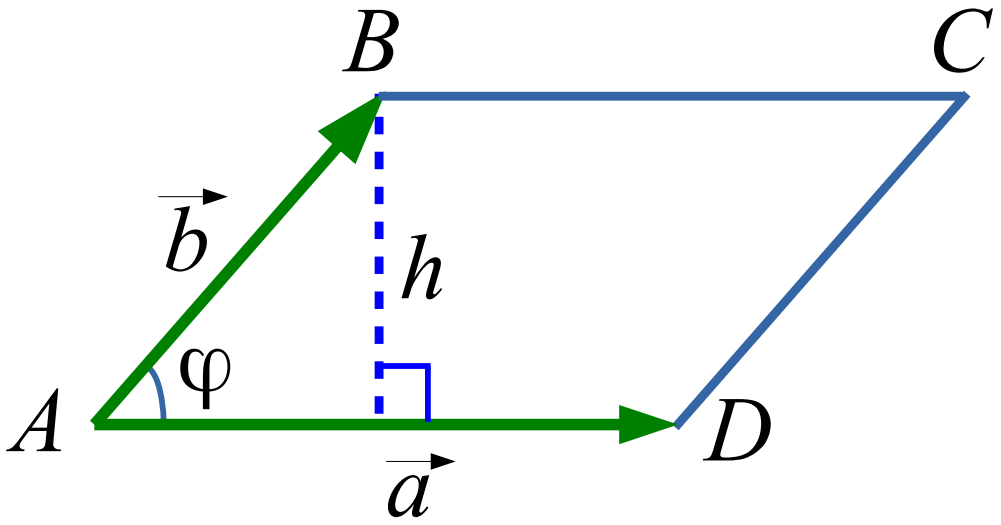

Построим на векторах $\vec{a}$ и $\vec{b}$ параллелограмм:

$$S_{ABCD} = AD \cdot h = AD \cdot AB \cdot \sin\varphi =$$

$$= |\vec{a}| \cdot |\vec{b}| \cdot \sin(\widehat{\vec{a}, \vec{b}})$$

Векторное произведение векторов

Геометрический смысл:

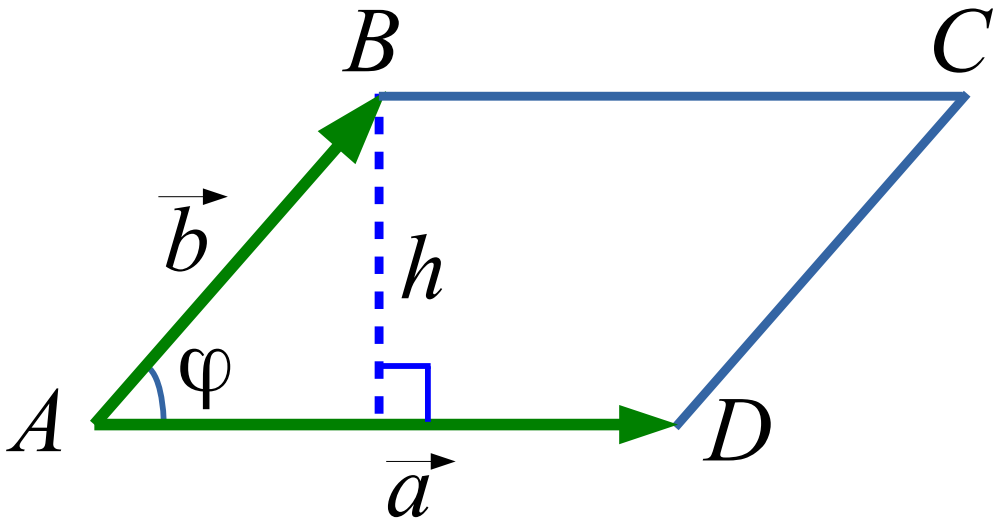

Построим на векторах $\vec{a}$ и $\vec{b}$ параллелограмм:

$$S_{ABCD} = AD \cdot h = AD \cdot AB \cdot \sin\varphi =$$

$$= |\vec{a}| \cdot |\vec{b}| \cdot \sin(\widehat{\vec{a}, \vec{b}}) = |\vec{a} \times \vec{b}|.$$

Векторное произведение векторов

Геометрический смысл:

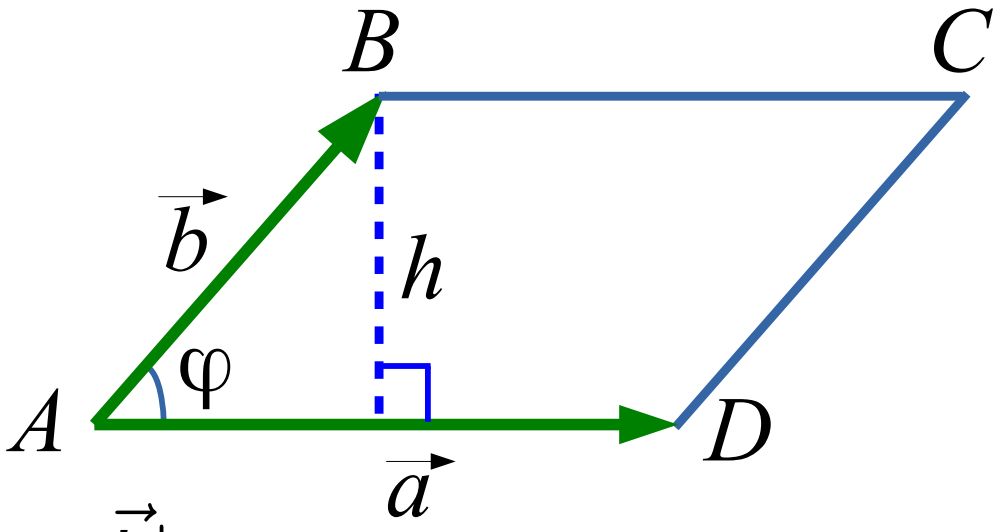

Построим на векторах $\vec{a}$ и $\vec{b}$ параллелограмм:

$S_{ABCD} = |\vec{a} \times \vec{b}|.$

Векторное произведение векторов

Геометрический смысл:

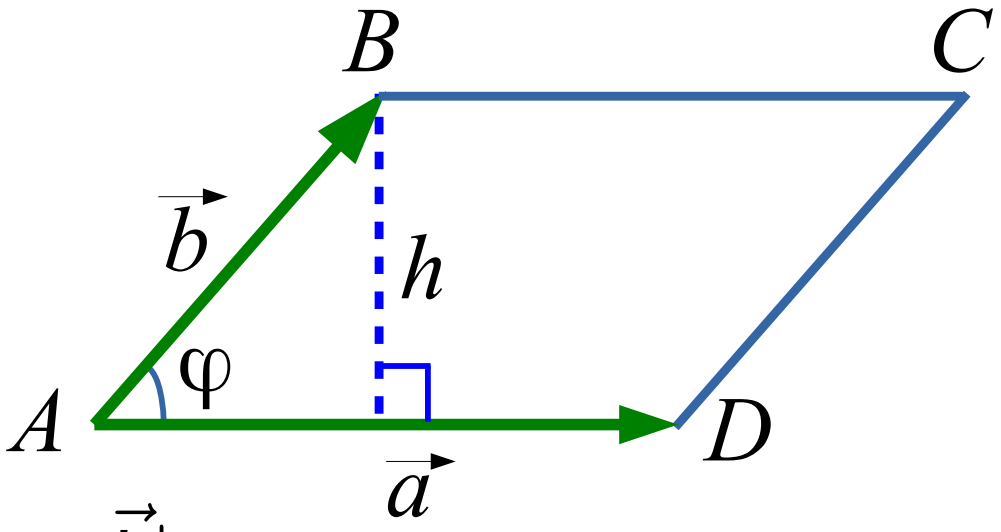

Построим на векторах $\vec{a}$ и $\vec{b}$ параллелограмм:

$S_{ABCD} = |\vec{a} \times \vec{b}|$.

Эта формула задает *геометрический смысл векторного произведения*

Геометрический смысл:

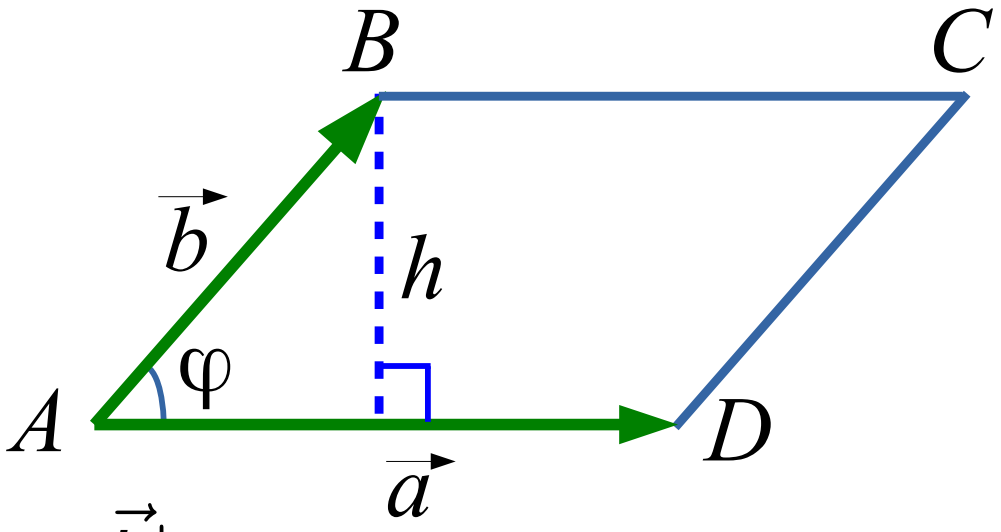

Построим на векторах $\vec{a}$ и $\vec{b}$ параллелограмм:

$S_{ABCD} = |\vec{a} \times \vec{b}|$.

по которому модуль векторного произведения векторов $\vec{a}$ и $\vec{b}$ есть площадь параллелограмма, построенного на данных векторах.

Векторное произведение векторов

Геометрический смысл:

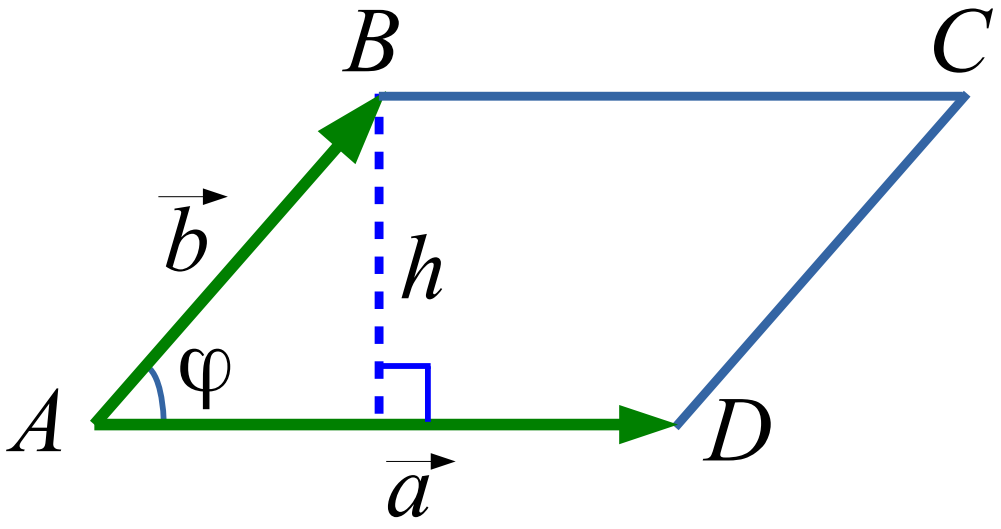

Построим на векторах $\vec{a}$ и $\vec{b}$ параллелограмм:

Высота параллелограмма $ABCD$ есть

$$h = \frac{S_{ABCD}}{AD}$$

Геометрический смысл:

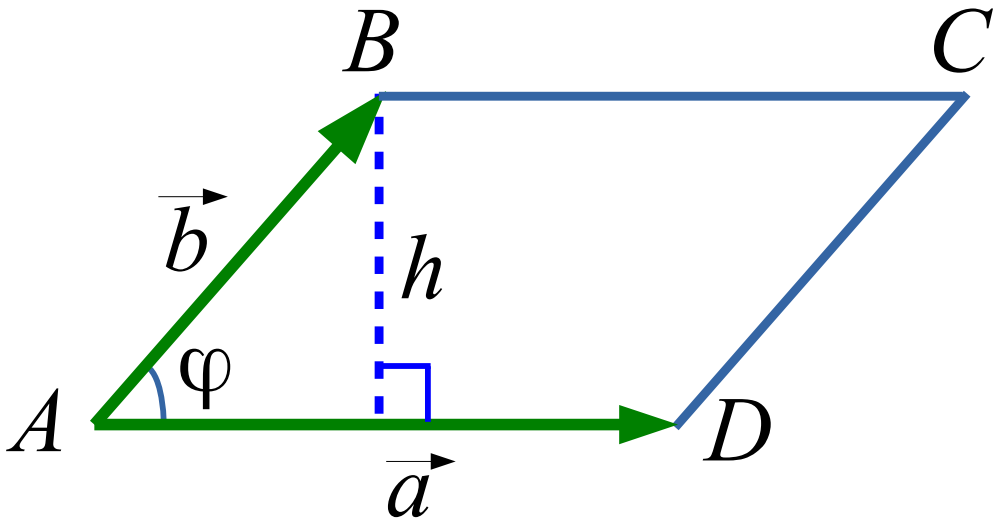

Построим на векторах $\vec{a}$ и $\vec{b}$ параллелограмм:

Высота параллелограмма $ABCD$ есть

$$h = \frac{S_{ABCD}}{AD} = \frac{|\vec{a} \times \vec{b}|}{|\vec{a}|}.$$

Геометрический смысл:

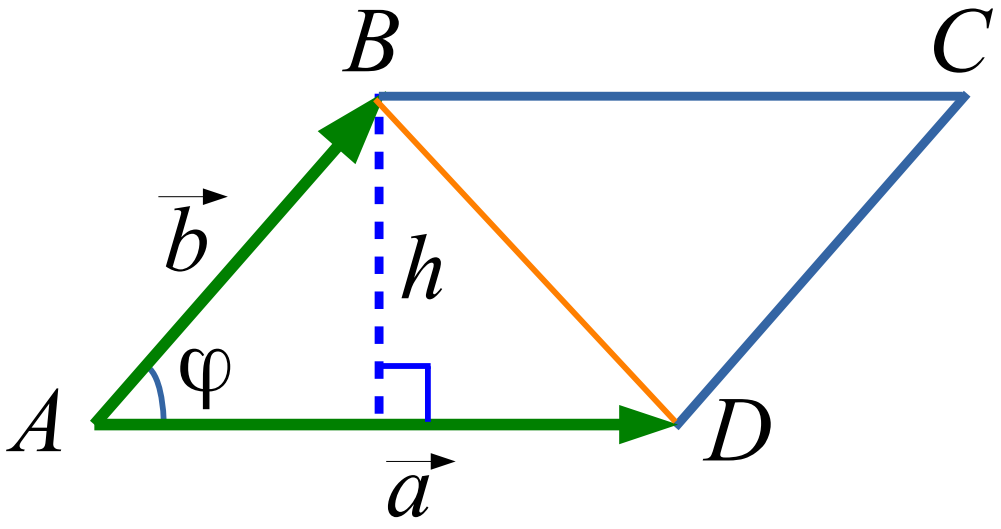

Построим на векторах $\vec{a}$ и $\vec{b}$ параллелограмм:

Площадь треугольника ABD равна половине площади параллелограмма $ABCD$:

$$S_{\Delta ABD} = \frac{1}{2} S_{ABCD}$$

Геометрический смысл:

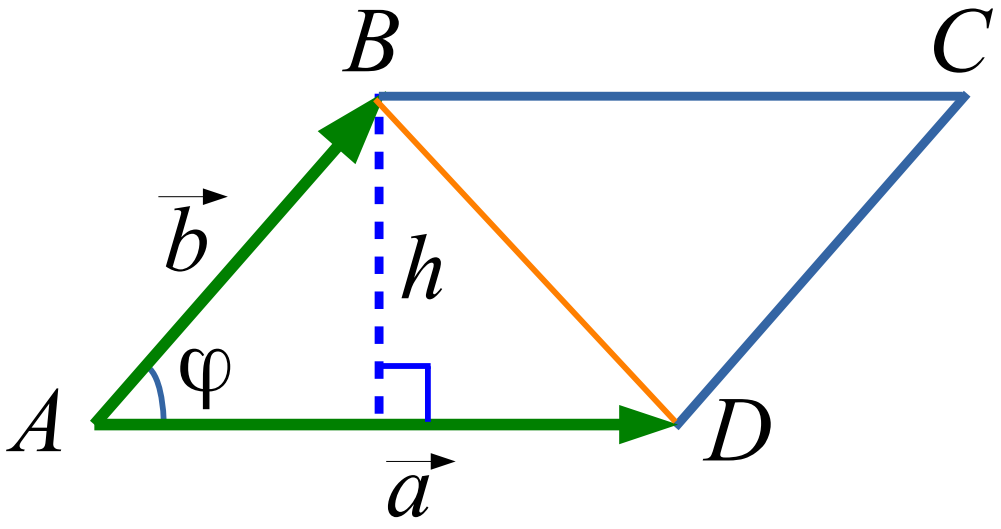

Построим на векторах $\vec{a}$ и $\vec{b}$ параллелограмм:

Площадь треугольника ABD равна половине площади параллелограмма $ABCD$:

$$S_{\Delta ABD} = \frac{1}{2} S_{ABCD} = \frac{1}{2} |\vec{a} \times \vec{b}|.$$

Векторное произведение векторов

Механический смысл:

Векторное произведение векторов

Механический смысл:

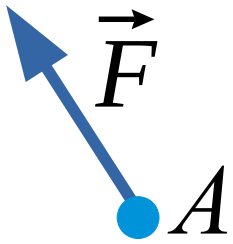

Пусть на частицу A действует сила $\vec{F}$.

Механический смысл:

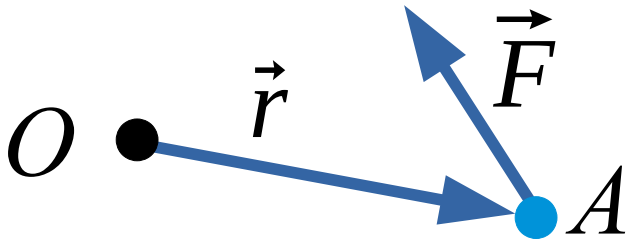

Пусть на частицу A действует сила $\vec{F}$. Положение этой частицы в пространстве в каждый момент времени задается ее радиус-вектором $\vec{r}$ относительно некоторой фиксированной точки O (полюса).

Векторное произведение векторов

Механический смысл:

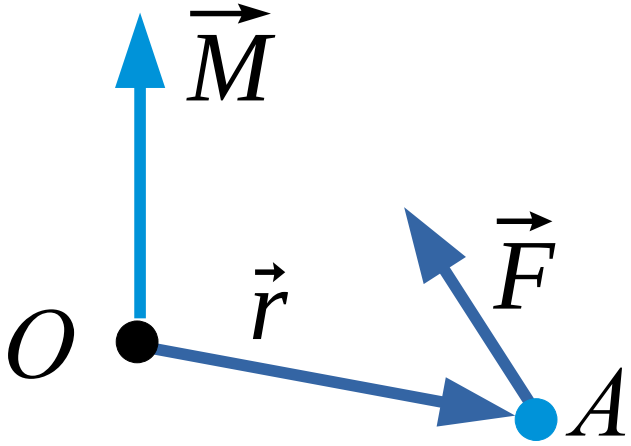

Вектор $\vec{M} = \vec{r} \times \vec{F}$ называется моментом силы $\vec{F}$ относительно точки O

Механический смысл:

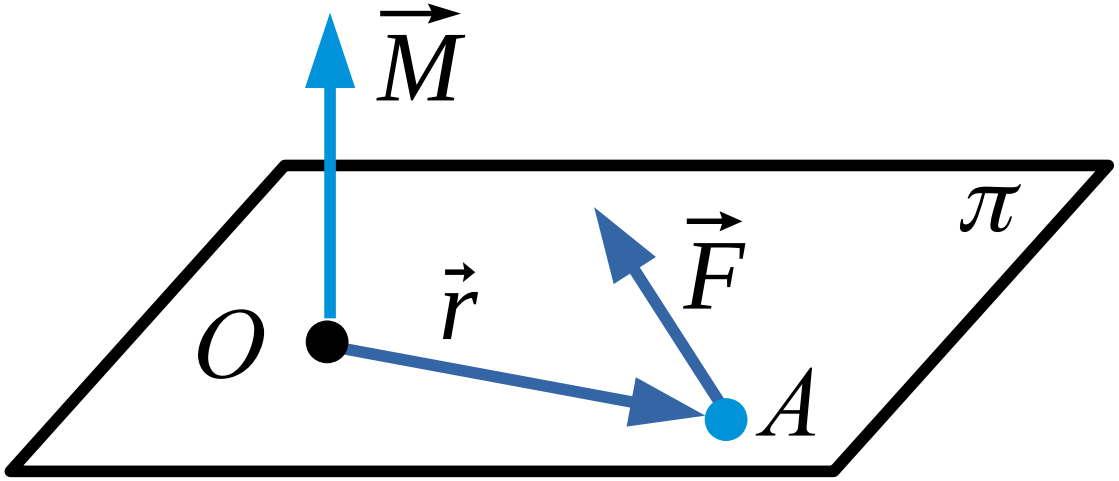

Вектор $\vec{M} = \vec{r} \times \vec{F}$ называется моментом силы $\vec{F}$ относительно точки O и характеризует способность силы вращать частицу A вокруг точки O в плоскости π, содержащей точку O и силу $\vec{F}$.

Векторное произведение векторов

Примеры:

Векторное произведение векторов

Примеры:

I. Найти площадь треугольника с вершинами

$$A(5;2;-1),\ B(3;1;-2) \text{ и } C(4;-2;2).$$

Векторное произведение векторов

Примеры:

I. Найти площадь треугольника с вершинами

$$A(5;2;-1),\ B(3;1;-2) \text{ и } C(4;-2;2).$$

Решение.

Векторное произведение векторов

Примеры:

I. Найти площадь треугольника с вершинами

$$A(5;2;-1),\ B(3;1;-2) \text{ и } C(4;-2;2).$$

Решение.

$$\Delta ABC \text{ построен на векторах } \overrightarrow{AB} \text{ и } \overrightarrow{AC}.$$

Векторное произведение векторов

Примеры:

I. Найти площадь треугольника с вершинами

$$A(5;2;-1),\ B(3;1;-2) \text{ и } C(4;-2;2).$$

Решение.

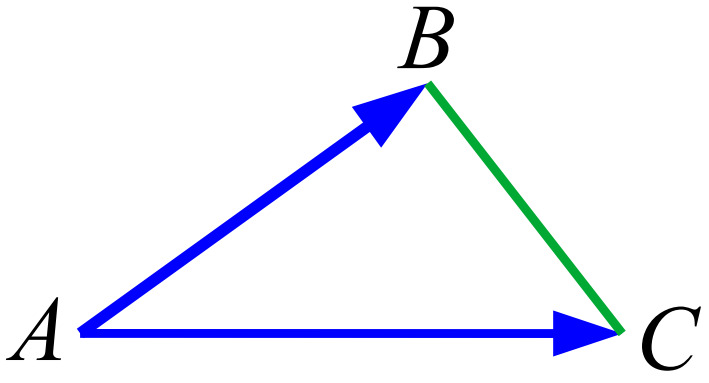

ΔABC построен на векторах $\overrightarrow{AB}$ и $\overrightarrow{AC}$.

Векторное произведение векторов

Примеры:

I. Найти площадь треугольника с вершинами

$$A(5;2;-1),\ B(3;1;-2) \text{ и } C(4;-2;2).$$

Решение.

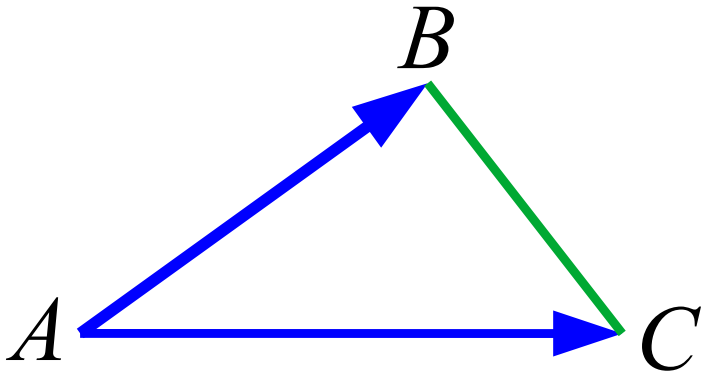

$$\Delta ABC \text{ построен на векторах } \overrightarrow{AB} \text{ и } \overrightarrow{AC}.$$

$$S_{\Delta ABC} = \frac{1}{2}|\overrightarrow{AB} \times \overrightarrow{AC}|.$$

Векторное произведение векторов

Примеры:

I. Найти площадь треугольника с вершинами

$$A(5;2;-1),\ B(3;1;-2) \text{ и } C(4;-2;2).$$

Решение.

1. Найдем векторы $\overrightarrow{AB}$ и $\overrightarrow{AC}$:

Векторное произведение векторов

Примеры:

I. Найти площадь треугольника с вершинами

$$A(5;2;-1),\ B(3;1;-2) \text{ и } C(4;-2;2).$$

Решение.

1. Найдем векторы $\overrightarrow{AB}$ и $\overrightarrow{AC}$:

$\overrightarrow{AB}$

Векторное произведение векторов

Примеры:

I. Найти площадь треугольника с вершинами

$$A(5;2;-1),\ B(3;1;-2) \text{ и } C(4;-2;2).$$

Решение.

1. Найдем векторы $\overrightarrow{AB}$ и $\overrightarrow{AC}$:

$$\overrightarrow{AB} = (3-5;1-2;-2-(-1))$$

Векторное произведение векторов

Примеры:

I. Найти площадь треугольника с вершинами

$$A(5;2;-1),\ B(3;1;-2) \text{ и } C(4;-2;2).$$

Решение.

1. Найдем векторы $\overrightarrow{AB}$ и $\overrightarrow{AC}$:

$$\overrightarrow{AB} = (3-5;1-2;-2-(-1)) = (-2;-1;-1),$$

Векторное произведение векторов

Примеры:

I. Найти площадь треугольника с вершинами

$$A(5;2;-1),\ B(3;1;-2) \text{ и } C(4;-2;2).$$

Решение.

1. Найдем векторы $\overrightarrow{AB}$ и $\overrightarrow{AC}$:

$\overrightarrow{AB} = (3-5;1-2;-2-(-1)) = (-2;-1;-1)$,

$\overrightarrow{AC}$

Векторное произведение векторов

Примеры:

I. Найти площадь треугольника с вершинами

$$A(5;2;-1),\ B(3;1;-2) \text{ и } C(4;-2;2).$$

Решение.

1. Найдем векторы $\overrightarrow{AB}$ и $\overrightarrow{AC}$:

$$\overrightarrow{AB} = (3-5;1-2;-2-(-1)) = (-2;-1;-1),$$

$$\overrightarrow{AC} = (4-5;-2-2;2-(-1))$$

Векторное произведение векторов

Примеры:

I. Найти площадь треугольника с вершинами

$$A(5;2;-1),\ B(3;1;-2) \text{ и } C(4;-2;2).$$

Решение.

1. Найдем векторы $\overrightarrow{AB}$ и $\overrightarrow{AC}$:

$$\overrightarrow{AB} = (3-5;1-2;-2-(-1)) = (-2;-1;-1),$$

$$\overrightarrow{AC} = (4-5;-2-2;2-(-1)) = (-1;-4;3).$$

Векторное произведение векторов

Примеры:

I. Найти площадь треугольника с вершинами

$$A(5;2;-1),\ B(3;1;-2) \text{ и } C(4;-2;2).$$

Решение. $\overrightarrow{AB} = (-2;-1;-1)$, $\overrightarrow{AC} = (-1;-4;3)$

Векторное произведение векторов

Примеры:

1. Найти площадь треугольника с вершинами

$$A(5;2;-1),\ B(3;1;-2) \text{ и } C(4;-2;2).$$

Решение. $\overrightarrow{AB} = (-2;-1;-1)$, $\overrightarrow{AC} = (-1;-4;3)$

2. Вычислим векторное произведение:

Векторное произведение векторов

Примеры:

1. Найти площадь треугольника с вершинами

$$A(5;2;-1),\ B(3;1;-2) \text{ и } C(4;-2;2).$$

Решение. $\overrightarrow{AB} = (-2;-1;-1)$, $\overrightarrow{AC} = (-1;-4;3)$

2. Вычислим векторное произведение:

$$\overrightarrow{AB} \times \overrightarrow{AC}$$

Векторное произведение векторов

Примеры:

1. Найти площадь треугольника с вершинами

$$A(5;2;-1),\ B(3;1;-2) \text{ и } C(4;-2;2).$$

Решение. $\overrightarrow{AB} = (-2;-1;-1)$, $\overrightarrow{AC} = (-1;-4;3)$

2. Вычислим векторное произведение:

$$\overrightarrow{AB} \times \overrightarrow{AC} = \begin{vmatrix} \vec{i} & \vec{j} & \vec{k} \\ -2 & -1 & -1 \\ -1 & -4 & 3 \end{vmatrix}$$

Векторное произведение векторов

Примеры:

1. Найти площадь треугольника с вершинами

$$A(5;2;-1),\ B(3;1;-2) \text{ и } C(4;-2;2).$$

Решение. $\overrightarrow{AB} = (-2;-1;-1)$, $\overrightarrow{AC} = (-1;-4;3)$

2. Вычислим векторное произведение:

$$\overrightarrow{AB} \times \overrightarrow{AC} = \begin{vmatrix} \vec{i} & \vec{j} & \vec{k} \\ -2 & -1 & -1 \\ -1 & -4 & 3 \end{vmatrix} =$$

$$= \vec{i} \cdot \begin{vmatrix} -1 & -1 \\ -4 & 3 \end{vmatrix} - \vec{j} \cdot \begin{vmatrix} -2 & -1 \\ -1 & 3 \end{vmatrix} + \vec{k} \cdot \begin{vmatrix} -2 & -1 \\ -1 & -4 \end{vmatrix}$$

Векторное произведение векторов

Примеры:

I. Найти площадь треугольника с вершинами

$$A(5;2;-1),\ B(3;1;-2) \text{ и } C(4;-2;2).$$

Решение. $\overrightarrow{AB} = (-2;-1;-1)$, $\overrightarrow{AC} = (-1;-4;3)$

2. Вычислим векторное произведение:

$$= \vec{i}\cdot\begin{vmatrix}-1 & -1\\ -4 & 3\end{vmatrix} - \vec{j}\cdot\begin{vmatrix}-2 & -1\\ -1 & 3\end{vmatrix} + \vec{k}\cdot\begin{vmatrix}-2 & -1\\ -1 & -4\end{vmatrix}$$

Векторное произведение векторов

Примеры:

1. Найти площадь треугольника с вершинами

$$A(5;2;-1),\ B(3;1;-2) \text{ и } C(4;-2;2).$$

Решение. $\overrightarrow{AB} = (-2;-1;-1)$, $\overrightarrow{AC} = (-1;-4;3)$

2. Вычислим векторное произведение:

$$= \vec{i}\cdot\begin{vmatrix}-1 & -1\\ -4 & 3\end{vmatrix} - \vec{j}\cdot\begin{vmatrix}-2 & -1\\ -1 & 3\end{vmatrix} + \vec{k}\cdot\begin{vmatrix}-2 & -1\\ -1 & -4\end{vmatrix}$$

Векторное произведение векторов

Примеры:

1. Найти площадь треугольника с вершинами

$$A(5;2;-1),\ B(3;1;-2) \text{ и } C(4;-2;2).$$

Решение. $\overrightarrow{AB} = (-2;-1;-1)$, $\overrightarrow{AC} = (-1;-4;3)$

2. Вычислим векторное произведение:

$$= \vec{i}\cdot\begin{vmatrix} -1 & -1 \\ -4 & 3 \end{vmatrix} - \vec{j}\cdot\begin{vmatrix} -2 & -1 \\ -1 & 3 \end{vmatrix} + \vec{k}\cdot\begin{vmatrix} -2 & -1 \\ -1 & -4 \end{vmatrix}$$

Векторное произведение векторов

Примеры:

1. Найти площадь треугольника с вершинами

$$A(5;2;-1),\ B(3;1;-2) \text{ и } C(4;-2;2).$$

Решение. $\overrightarrow{AB} = (-2;-1;-1)$, $\overrightarrow{AC} = (-1;-4;3)$

2. Вычислим векторное произведение:

$$= \vec{i}\cdot\begin{vmatrix}-1 & -1\\ -4 & 3\end{vmatrix} - \vec{j}\cdot\begin{vmatrix}-2 & -1\\ -1 & 3\end{vmatrix} + \vec{k}\cdot\begin{vmatrix}-2 & -1\\ -1 & -4\end{vmatrix}$$

Векторное произведение векторов

Примеры:

1. Найти площадь треугольника с вершинами

$$A(5;2;-1),\ B(3;1;-2) \text{ и } C(4;-2;2).$$

Решение. $\overrightarrow{AB} = (-2;-1;-1)$, $\overrightarrow{AC} = (-1;-4;3)$

2. Вычислим векторное произведение:

$$= \vec{i}\cdot\begin{vmatrix}-1 & -1\\ -4 & 3\end{vmatrix} - \vec{j}\cdot\begin{vmatrix}-2 & -1\\ -1 & 3\end{vmatrix} + \vec{k}\cdot\begin{vmatrix}-2 & -1\\ -1 & -4\end{vmatrix} =$$

$$= -7\vec{i} + 7\vec{j} + 7\vec{k}$$

Векторное произведение векторов

Примеры:

1. Найти площадь треугольника с вершинами

$$A(5;2;-1),\ B(3;1;-2) \text{ и } C(4;-2;2).$$

Решение. $\overrightarrow{AB} = (-2;-1;-1)$, $\overrightarrow{AC} = (-1;-4;3)$

2. Вычислим векторное произведение:

$$= \vec{i}\cdot\begin{vmatrix}-1 & -1\\ -4 & 3\end{vmatrix} - \vec{j}\cdot\begin{vmatrix}-2 & -1\\ -1 & 3\end{vmatrix} + \vec{k}\cdot\begin{vmatrix}-2 & -1\\ -1 & -4\end{vmatrix} =$$

$$= -7\vec{i} + 7\vec{j} + 7\vec{k} = (-7;7;7).$$

Векторное произведение векторов

Примеры:

I. Найти площадь треугольника с вершинами

$$A(5;2;-1),\ B(3;1;-2) \text{ и } C(4;-2;2).$$

Решение. $\overrightarrow{AB} = (-2;-1;-1)$, $\overrightarrow{AC} = (-1;-4;3)$

$$\overrightarrow{AB} \times \overrightarrow{AC} = (-7;7;7)$$

Векторное произведение векторов

Примеры:

I. Найти площадь треугольника с вершинами

$$A(5;2;-1),\ B(3;1;-2) \text{ и } C(4;-2;2).$$

Решение. $\overrightarrow{AB} = (-2;-1;-1)$, $\overrightarrow{AC} = (-1;-4;3)$

$$\overrightarrow{AB} \times \overrightarrow{AC} = (-7;7;7)$$

3. Найдем площадь треугольника:

Векторное произведение векторов

Примеры:

I. Найти площадь треугольника с вершинами

$$A(5;2;-1),\ B(3;1;-2) \text{ и } C(4;-2;2).$$

Решение. $\overrightarrow{AB} = (-2;-1;-1)$, $\overrightarrow{AC} = (-1;-4;3)$

$$\overrightarrow{AB} \times \overrightarrow{AC} = (-7;7;7)$$

3. Найдем площадь треугольника:

$$S_{\Delta ABC} = \frac{1}{2}|\overrightarrow{AB} \times \overrightarrow{AC}|$$

Векторное произведение векторов

Примеры:

I. Найти площадь треугольника с вершинами

$$A(5;2;-1),\ B(3;1;-2) \text{ и } C(4;-2;2).$$

Решение. $\overrightarrow{AB} = (-2;-1;-1)$, $\overrightarrow{AC} = (-1;-4;3)$

$$\overrightarrow{AB} \times \overrightarrow{AC} = (-7;7;7)$$

3. Найдем площадь треугольника:

$$S_{\Delta ABC} = \frac{1}{2}|\overrightarrow{AB} \times \overrightarrow{AC}| =$$

$$= \frac{1}{2}\sqrt{(-7)^2 + 7^2 + 7^2}$$

Векторное произведение векторов

Примеры:

I. Найти площадь треугольника с вершинами

$$A(5;2;-1),\ B(3;1;-2) \text{ и } C(4;-2;2).$$

Решение. $\overrightarrow{AB} = (-2;-1;-1)$, $\overrightarrow{AC} = (-1;-4;3)$

$$\overrightarrow{AB} \times \overrightarrow{AC} = (-7;7;7)$$

3. Найдем площадь треугольника:

$$S_{\Delta ABC} = \frac{1}{2}|\overrightarrow{AB} \times \overrightarrow{AC}| =$$

$$= \frac{1}{2}\sqrt{(-7)^2 + 7^2 + 7^2} = \frac{7}{2}\sqrt{3} \text{ (кв. ед).}$$

Векторное произведение векторов

Примеры:

II. Найти площадь параллелограмма $ABCD$, построенного на векторах

$$\vec{a} = \vec{m} + 2\vec{n} \text{ и } \vec{b} = 2\vec{m} + \vec{n},$$

где $\vec{m}$ и $\vec{n}$ - единичные векторы, образующие угол 30°.

Векторное произведение векторов

Примеры:

II. Найти площадь параллелограмма $ABCD$, построенного на векторах

$$\vec{a} = \vec{m} + 2\vec{n} \text{ и } \vec{b} = 2\vec{m} + \vec{n},$$

где $\vec{m}$ и $\vec{n}$ - единичные векторы, образующие угол 30°.

Решение.

Векторное произведение векторов

Примеры:

II. Найти площадь параллелограмма $ABCD$, построенного на векторах

$$\vec{a} = \vec{m} + 2\vec{n} \text{ и } \vec{b} = 2\vec{m} + \vec{n},$$

где $\vec{m}$ и $\vec{n}$ - единичные векторы, образующие угол 30°.

Решение.

Воспользуемся формулой:

$$S_{ABCD} = |\vec{a} \times \vec{b}|.$$

Векторное произведение векторов

Примеры:

II. Найти ...

$$\vec{a} = \vec{m} + 2\vec{n} \text{ и } \vec{b} = 2\vec{m} + \vec{n}$$

Решение.

Векторное произведение векторов

Примеры:

II. Найти ...

$$\vec{a} = \vec{m} + 2\vec{n} \text{ и } \vec{b} = 2\vec{m} + \vec{n}$$

Решение.

1. Найдем векторное произведение:

Векторное произведение векторов

Примеры:

II. Найти ...

$$\vec{a} = \vec{m} + 2\vec{n} \text{ и } \vec{b} = 2\vec{m} + \vec{n}$$

Решение.

1. Найдем векторное произведение:

$$\vec{a} \times \vec{b}$$

Векторное произведение векторов

Примеры:

II. Найти ...

$$\vec{a} = \vec{m} + 2\vec{n} \text{ и } \vec{b} = 2\vec{m} + \vec{n}$$

Решение.

1. Найдем векторное произведение:

$$\vec{a} \times \vec{b} = (\vec{m} + 2\vec{n}) \times (2\vec{m} + \vec{n})$$

Векторное произведение векторов

Примеры:

II. Найти ...

$$\vec{a} = \vec{m} + 2\vec{n} \text{ и } \vec{b} = 2\vec{m} + \vec{n}$$

Решение.

1. Найдем векторное произведение:

$$\vec{a} \times \vec{b} = (\vec{m} + 2\vec{n}) \times (2\vec{m} + \vec{n}) =$$

$$= 2(\vec{m} \times \vec{m}) + \vec{m} \times \vec{n} + 4(\vec{n} \times \vec{m}) + 2(\vec{n} \times \vec{n})$$

Векторное произведение векторов

Примеры:

II. Найти ...

$$\vec{a} = \vec{m} + 2\vec{n} \text{ и } \vec{b} = 2\vec{m} + \vec{n}$$

Решение.

1. Найдем векторное произведение:

$$\vec{a} \times \vec{b} = (\vec{m} + 2\vec{n}) \times (2\vec{m} + \vec{n}) =$$

$$= 2\underbrace{(\vec{m} \times \vec{m})}_{\vec{0}} + \vec{m} \times \vec{n} + 4(\vec{n} \times \vec{m}) + 2(\vec{n} \times \vec{n})$$

Векторное произведение векторов

Примеры:

II. Найти ...

$$\vec{a} = \vec{m} + 2\vec{n} \text{ и } \vec{b} = 2\vec{m} + \vec{n}$$

Решение.

1. Найдем векторное произведение:

$$\vec{a} \times \vec{b} = (\vec{m} + 2\vec{n}) \times (2\vec{m} + \vec{n}) =$$

$$= 2\underbrace{(\vec{m} \times \vec{m})}_{\vec{0}} + \vec{m} \times \vec{n} + 4(\vec{n} \times \vec{m}) + 2\underbrace{(\vec{n} \times \vec{n})}_{\vec{0}}$$

Примеры:

II. Найти ...

$$\vec{a} = \vec{m} + 2\vec{n} \text{ и } \vec{b} = 2\vec{m} + \vec{n}$$

Решение.

1. Найдем векторное произведение:

$$\vec{a} \times \vec{b} = (\vec{m} + 2\vec{n}) \times (2\vec{m} + \vec{n}) =$$

$$= 2\underbrace{(\vec{m} \times \vec{m})}_{\vec{0}} + \vec{m} \times \vec{n} + 4\underbrace{(\vec{n} \times \vec{m})}_{-(\vec{m}\times\vec{n})} + 2\underbrace{(\vec{n} \times \vec{n})}_{\vec{0}}$$

Примеры:

II. Найти ...

$$\vec{a} = \vec{m} + 2\vec{n} \text{ и } \vec{b} = 2\vec{m} + \vec{n}$$

Решение.

1. Найдем векторное произведение:

$$\vec{a} \times \vec{b} = (\vec{m} + 2\vec{n}) \times (2\vec{m} + \vec{n}) =$$

$$= 2\underbrace{(\vec{m} \times \vec{m})}_{\vec{0}} + \vec{m} \times \vec{n} + 4\underbrace{(\vec{n} \times \vec{m})}_{-(\vec{m}\times\vec{n})} + 2\underbrace{(\vec{n} \times \vec{n})}_{\vec{0}} =$$

$$= \vec{m} \times \vec{n} - 4(\vec{m} \times \vec{n})$$

Векторное произведение векторов

Примеры:

II. Найти ...

$$\vec{a} = \vec{m} + 2\vec{n} \text{ и } \vec{b} = 2\vec{m} + \vec{n}$$

Решение.

1. Найдем векторное произведение:

$$\vec{a} \times \vec{b} = (\vec{m} + 2\vec{n}) \times (2\vec{m} + \vec{n}) =$$

$$= 2\underbrace{(\vec{m} \times \vec{m})}_{\vec{0}} + \vec{m} \times \vec{n} + 4\underbrace{(\vec{n} \times \vec{m})}_{-(\vec{m}\times\vec{n})} + 2\underbrace{(\vec{n} \times \vec{n})}_{\vec{0}} =$$

$$= \vec{m} \times \vec{n} - 4(\vec{m} \times \vec{n}) = -3(\vec{m} \times \vec{n}).$$

Векторное произведение векторов

Примеры:

II. Найти ...

$$\vec{a} = \vec{m} + 2\vec{n} \text{ и } \vec{b} = 2\vec{m} + \vec{n}$$

Решение.

2. Вычислим модуль векторного произведения:

Векторное произведение векторов

Примеры:

II. Найти ...

$$\vec{a} = \vec{m} + 2\vec{n} \text{ и } \vec{b} = 2\vec{m} + \vec{n}$$

Решение.

2. Вычислим модуль векторного произведения:
   $|\vec{a} \times \vec{b}|$

Векторное произведение векторов

Примеры:

II. Найти ...

$$\vec{a} = \vec{m} + 2\vec{n} \text{ и } \vec{b} = 2\vec{m} + \vec{n}$$

Решение.

2. Вычислим модуль векторного произведения:

$$|\vec{a} \times \vec{b}| = |-3(\vec{m} \times \vec{n})|$$

Векторное произведение векторов

Примеры:

II. Найти ...

$$\vec{a} = \vec{m} + 2\vec{n} \text{ и } \vec{b} = 2\vec{m} + \vec{n}$$

Решение.

2. Вычислим модуль векторного произведения:

$$|\vec{a} \times \vec{b}| = |-3(\vec{m} \times \vec{n})| = |-3| \cdot |\vec{m} \times \vec{n}|$$

Векторное произведение векторов

Примеры:

II. Найти ...

$$\vec{a} = \vec{m} + 2\vec{n} \text{ и } \vec{b} = 2\vec{m} + \vec{n}$$

Решение.

2. Вычислим модуль векторного произведения:

$$|\vec{a} \times \vec{b}| = |-3(\vec{m} \times \vec{n})| = |-3| \cdot |\vec{m} \times \vec{n}| =$$
$$= 3 \cdot |\vec{m}| \cdot |\vec{n}| \cdot \sin 30$$

Векторное произведение векторов

Примеры:

II. Найти ...

$$\vec{a} = \vec{m} + 2\vec{n} \text{ и } \vec{b} = 2\vec{m} + \vec{n}$$

Решение.

2. Вычислим модуль векторного произведения:

$$|\vec{a} \times \vec{b}| = |-3(\vec{m} \times \vec{n})| = |-3| \cdot |\vec{m} \times \vec{n}| =$$
$$= 3 \cdot |\vec{m}| \cdot |\vec{n}| \cdot \sin 30 = 3 \cdot 1 \cdot 1 \cdot \frac{1}{2}$$

Векторное произведение векторов

Примеры:

II. Найти ...

$$\vec{a} = \vec{m} + 2\vec{n} \text{ и } \vec{b} = 2\vec{m} + \vec{n}$$

Решение.

2. Вычислим модуль векторного произведения:

$$|\vec{a} \times \vec{b}| = |-3(\vec{m} \times \vec{n})| = |-3| \cdot |\vec{m} \times \vec{n}| =$$
$$= 3 \cdot |\vec{m}| \cdot |\vec{n}| \cdot \sin 30 = 3 \cdot 1 \cdot 1 \cdot \frac{1}{2} = 1,5.$$

Векторное произведение векторов

Примеры:

II. Найти ...

$$\vec{a} = \vec{m} + 2\vec{n} \text{ и } \vec{b} = 2\vec{m} + \vec{n}$$

Решение.

2. Вычислим модуль векторного произведения:

$$|\vec{a} \times \vec{b}| = |-3(\vec{m} \times \vec{n})| = |-3| \cdot |\vec{m} \times \vec{n}| =$$
$$= 3 \cdot |\vec{m}| \cdot |\vec{n}| \cdot \sin 30 = 3 \cdot 1 \cdot 1 \cdot \frac{1}{2} = 1,5.$$

3. Найдем площадь параллелограмма:

Векторное произведение векторов

Примеры:

II. Найти ...

$$\vec{a} = \vec{m} + 2\vec{n} \text{ и } \vec{b} = 2\vec{m} + \vec{n}$$

Решение.

2. Вычислим модуль векторного произведения:

$$|\vec{a} \times \vec{b}| = |-3(\vec{m} \times \vec{n})| = |-3| \cdot |\vec{m} \times \vec{n}| =$$
$$= 3 \cdot |\vec{m}| \cdot |\vec{n}| \cdot \sin 30 = 3 \cdot 1 \cdot 1 \cdot \frac{1}{2} = 1,5.$$

3. Найдем площадь параллелограмма:

$$S_{ABCD} = |\vec{a} \times \vec{b}| = 1,5 \text{ (кв.ед)}.$$

Смешанное произведение векторов

Смешанное произведение векторов

Определение

Если вектор $\vec{a}$ векторно умножить на вектор $\vec{b}$, а полученный вектор скалярно умножить на вектор $\vec{c}$, то получится число, называемое **смешанным произведением** векторов $\vec{a}$, $\vec{b}$ и $\vec{c}$.

Смешанное произведение векторов

Определение

Если вектор $\vec{a}$ векторно умножить на вектор $\vec{b}$, а полученный вектор скалярно умножить на вектор $\vec{c}$, то получится число, называемое **смешанным произведением** векторов $\vec{a}$, $\vec{b}$ и $\vec{c}$.

Обозначение: $(\vec{a} \times \vec{b}) \cdot \vec{c}$ или $\vec{a}\vec{b}\vec{c}$.

Смешанное произведение векторов

Алгебраические свойства:

Смешанное произведение векторов

Алгебраические свойства:

1) в смешанном произведении знаки векторного и скалярного умножений можно менять местами,

Смешанное произведение векторов

Алгебраические свойства:

1) в смешанном произведении знаки векторного и скалярного умножений можно менять местами, т.е.

$$(\vec{a} \times \vec{b}) \cdot \vec{c} = \vec{a} \cdot (\vec{b} \times \vec{c}),$$

Смешанное произведение векторов

Алгебраические свойства:

1) в смешанном произведении знаки векторного и скалярного умножений можно менять местами, т.е.

$$(\vec{a} \times \vec{b}) \cdot \vec{c} = \vec{a} \cdot (\vec{b} \times \vec{c}),$$

2) дистрибутивный закон

$$(\vec{a}_1 + \vec{a}_2)\vec{b}\vec{c} = \vec{a}_1\vec{b}\vec{c} + \vec{a}_2\vec{b}\vec{c},$$

Смешанное произведение векторов

Алгебраические свойства:

1) в смешанном произведении знаки векторного и скалярного умножений можно менять местами, т.е.

$$(\vec{a} \times \vec{b}) \cdot \vec{c} = \vec{a} \cdot (\vec{b} \times \vec{c}),$$

2) дистрибутивный закон

$$(\vec{a}_1 + \vec{a}_2)\vec{b}\vec{c} = \vec{a}_1\vec{b}\vec{c} + \vec{a}_2\vec{b}\vec{c},$$

3) ассоциативный закон относительно числового множителя

$$(\lambda\vec{a})\vec{b}\vec{c} = \vec{a}(\lambda\vec{b})\vec{c} = \vec{a}\vec{b}(\lambda\vec{c}) = \lambda(\vec{a}\vec{b}\vec{c}),\ \lambda \in R.$$

Смешанное произведение векторов

Геометрическое свойство:

Смешанное произведение векторов

Геометрическое свойство:

Смешанное произведение трех векторов равняется нулю тогда и только тогда, когда эти векторы компланарны,

Смешанное произведение векторов

Геометрическое свойство:

Смешанное произведение трех векторов равняется нулю тогда и только тогда, когда эти векторы компланарны, т.е.

$$(\vec{a} \times \vec{b}) \cdot \vec{c} = 0 \Leftrightarrow \vec{a},\ \vec{b} \text{ и } \vec{c} \text{ компланарны.}$$

Смешанное произведение векторов

Геометрический смысл:

Смешанное произведение векторов

Геометрический смысл:

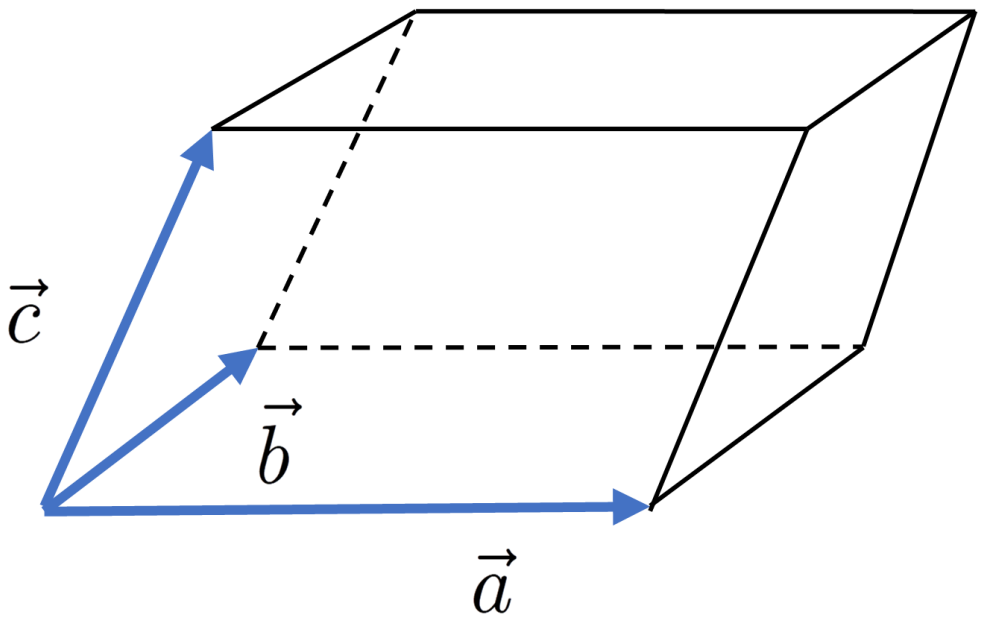

На трех некомпланарных векторах $\vec{a}$, $\vec{b}$ и $\vec{c}$, выходящих из одной точки, построим параллелепипед.

Смешанное произведение векторов

Геометрический смысл:

На трех некомпланарных векторах $\vec{a}$, $\vec{b}$ и $\vec{c}$, выходящих из одной точки, построим параллелепипед.

Смешанное произведение векторов

Геометрический смысл:

Тогда объем построенного параллелепипеда будет численно равен значению смешанного произведения векторов $\vec{a}$, $\vec{b}$ и $\vec{c}$, взятому по модулю:

$$V_{\text{пар}} = |\vec{a}\vec{b}\vec{c}|,$$

Смешанное произведение векторов

Геометрический смысл:

Тогда объем построенного параллелепипеда будет численно равен значению смешанного произведения векторов $\vec{a}$, $\vec{b}$ и $\vec{c}$, взятому по модулю:

$$V_{\text{пар}} = |\vec{a}\vec{b}\vec{c}|,$$

а объем треугольной пирамиды, построенной на этих же векторах, есть

$$V_{\text{пир}} = \frac{1}{6}|\vec{a}\vec{b}\vec{c}|.$$

Смешанное произведение векторов

Теорема (смешанное произведение в координатной форме)

Смешанное произведение векторов

Теорема (смешанное произведение в координатной форме)

Пусть заданы три вектора
$\vec{a} = (a_x, a_y, a_z)$, $\vec{b} = (b_x, b_y, b_z)$, $\vec{c} = (c_x, c_y, c_z)$.

Смешанное произведение векторов

Теорема (смешанное произведение в координатной форме)

Пусть заданы три вектора
$\vec{a} = (a_x, a_y, a_z)$, $\vec{b} = (b_x, b_y, b_z)$, $\vec{c} = (c_x, c_y, c_z)$.
Тогда

$$\vec{a}\vec{b}\vec{c} = \begin{vmatrix} a_x & a_y & a_z \\ b_x & b_y & b_z \\ c_x & c_y & c_z \end{vmatrix}.$$

Смешанное произведение векторов

Приложение смешанного произведения:

Смешанное произведение векторов

Приложение смешанного произведения:

Взаимная ориентация векторов в пространстве:

Смешанное произведение векторов

Приложение смешанного произведения:

Взаимная ориентация векторов в пространстве:

1) если $\vec{a}\vec{b}\vec{c} > 0$, то тройка векторов $\vec{a}, \vec{b}, \vec{c}$

правая,

Смешанное произведение векторов

Приложение смешанного произведения:

Взаимная ориентация векторов в пространстве:

1) если $\vec{a}\vec{b}\vec{c} > 0$, то тройка векторов $\vec{a}, \vec{b}, \vec{c}$ правая,

2) если $\vec{a}\vec{b}\vec{c} < 0$, то тройка векторов $\vec{a}, \vec{b}, \vec{c}$ левая.

Смешанное произведение векторов

Пример:

Смешанное произведение векторов

Пример:

Выяснить, лежат ли в одной плоскости точки $M_1(2;5;3)$, $M_2(3;7;4)$, $M_3(-5;5;-1)$, $M_4(-4;-3;0)$.

Смешанное произведение векторов

Пример:

Выяснить, лежат ли в одной плоскости точки $M_1(2;5;3)$, $M_2(3;7;4)$, $M_3(-5;5;-1)$, $M_4(-4;-3;0)$.

Решение.

Смешанное произведение векторов

Пример:

Выяснить, лежат ли в одной плоскости точки $M_1(2;5;3)$, $M_2(3;7;4)$, $M_3(-5;5;-1)$, $M_4(-4;-3;0)$.

Решение.

1. Найдем векторы $\overrightarrow{M_1M_2}$, $\overrightarrow{M_1M_3}$ и $\overrightarrow{M_1M_4}$:

Смешанное произведение векторов

Пример:

Выяснить, лежат ли в одной плоскости точки $M_1(2;5;3)$, $M_2(3;7;4)$, $M_3(-5;5;-1)$, $M_4(-4;-3;0)$.

Решение.

1. Найдем векторы $\overrightarrow{M_1M_2}$, $\overrightarrow{M_1M_3}$ и $\overrightarrow{M_1M_4}$:

$\overrightarrow{M_1M_2}$

Смешанное произведение векторов

Пример:

Выяснить, лежат ли в одной плоскости точки $M_1(2;5;3)$, $M_2(3;7;4)$, $M_3(-5;5;-1)$, $M_4(-4;-3;0)$.

Решение.

1. Найдем векторы $\overrightarrow{M_1M_2}$, $\overrightarrow{M_1M_3}$ и $\overrightarrow{M_1M_4}$:

$\overrightarrow{M_1M_2} = (3-2;7-5;4-3)$

Смешанное произведение векторов

Пример:

Выяснить, лежат ли в одной плоскости точки $M_1(2;5;3)$, $M_2(3;7;4)$, $M_3(-5;5;-1)$, $M_4(-4;-3;0)$.

Решение.

1. Найдем векторы $\overrightarrow{M_1M_2}$, $\overrightarrow{M_1M_3}$ и $\overrightarrow{M_1M_4}$:

$\overrightarrow{M_1M_2} = (3-2;7-5;4-3) = (1;2;1)$,

Смешанное произведение векторов

Пример:

Выяснить, лежат ли в одной плоскости точки $M_1(2;5;3)$, $M_2(3;7;4)$, $M_3(-5;5;-1)$, $M_4(-4;-3;0)$.

Решение.

1. Найдем векторы $\overrightarrow{M_1M_2}$, $\overrightarrow{M_1M_3}$ и $\overrightarrow{M_1M_4}$:

$\overrightarrow{M_1M_2} = (3-2;7-5;4-3) = (1;2;1)$,

$\overrightarrow{M_1M_3}$

Пример:

Выяснить, лежат ли в одной плоскости точки $M_1(2;5;3)$, $M_2(3;7;4)$, $M_3(-5;5;-1)$, $M_4(-4;-3;0)$.

Решение.

1. Найдем векторы $\overrightarrow{M_1M_2}$, $\overrightarrow{M_1M_3}$ и $\overrightarrow{M_1M_4}$:

$\overrightarrow{M_1M_2} = (3-2;7-5;4-3) = (1;2;1)$,

$\overrightarrow{M_1M_3} = (-5-2;5-5;-1-3)$

Смешанное произведение векторов

Пример:

Выяснить, лежат ли в одной плоскости точки $M_1(2;5;3)$, $M_2(3;7;4)$, $M_3(-5;5;-1)$, $M_4(-4;-3;0)$.

Решение.

1. Найдем векторы $\overrightarrow{M_1M_2}$, $\overrightarrow{M_1M_3}$ и $\overrightarrow{M_1M_4}$:

$\overrightarrow{M_1M_2} = (3-2;7-5;4-3) = (1;2;1)$,

$\overrightarrow{M_1M_3} = (-5-2;5-5;-1-3) = (-7;0;-4)$,

Смешанное произведение векторов

Пример:

Выяснить, лежат ли в одной плоскости точки $M_1(2;5;3)$, $M_2(3;7;4)$, $M_3(-5;5;-1)$, $M_4(-4;-3;0)$.

Решение.

1. Найдем векторы $\overrightarrow{M_1M_2}$, $\overrightarrow{M_1M_3}$ и $\overrightarrow{M_1M_4}$:

$\overrightarrow{M_1M_2} = (3-2;7-5;4-3) = (1;2;1)$,

$\overrightarrow{M_1M_3} = (-5-2;5-5;-1-3) = (-7;0;-4)$,

$\overrightarrow{M_1M_4}$

Смешанное произведение векторов

Пример:

Выяснить, лежат ли в одной плоскости точки $M_1(2;5;3)$, $M_2(3;7;4)$, $M_3(-5;5;-1)$, $M_4(-4;-3;0)$.

Решение.

1. Найдем векторы $\overrightarrow{M_1M_2}$, $\overrightarrow{M_1M_3}$ и $\overrightarrow{M_1M_4}$:

$$\overrightarrow{M_1M_2} = (3-2;7-5;4-3) = (1;2;1),$$
$$\overrightarrow{M_1M_3} = (-5-2;5-5;-1-3) = (-7;0;-4),$$
$$\overrightarrow{M_1M_4} = (-4-2;-3-5;0-3)$$

Смешанное произведение векторов

Пример:

Выяснить, лежат ли в одной плоскости точки $M_1(2;5;3)$, $M_2(3;7;4)$, $M_3(-5;5;-1)$, $M_4(-4;-3;0)$.

Решение.

1. Найдем векторы $\overrightarrow{M_1M_2}$, $\overrightarrow{M_1M_3}$ и $\overrightarrow{M_1M_4}$:

$$\overrightarrow{M_1M_2} = (3-2;7-5;4-3) = (1;2;1),$$
$$\overrightarrow{M_1M_3} = (-5-2;5-5;-1-3) = (-7;0;-4),$$
$$\overrightarrow{M_1M_4} = (-4-2;-3-5;0-3) = (-6;-8;-3).$$

Смешанное произведение векторов

Пример:

Выяснить, лежат ли в одной плоскости точки

$M_1(2;5;3)$, $M_2(3;7;4)$, $M_3(-5;5;-1)$, $M_4(-4;-3;0)$.

Решение.

$\overrightarrow{M_1M_2} = (1;2;1)$, $\overrightarrow{M_1M_3} = (-7;0;-4)$,

$\overrightarrow{M_1M_4} = (-6;-8;-3)$.

Смешанное произведение векторов

Пример:

Выяснить, лежат ли в одной плоскости точки $M_1(2;5;3)$, $M_2(3;7;4)$, $M_3(-5;5;-1)$, $M_4(-4;-3;0)$.

Решение.

$\overrightarrow{M_1M_2} = (1;2;1)$, $\overrightarrow{M_1M_3} = (-7;0;-4)$,

$\overrightarrow{M_1M_4} = (-6;-8;-3)$.

2. Вычислим смешанное произведение этих векторов:

Смешанное произведение векторов

Пример:

Выяснить, лежат ли в одной плоскости точки $M_1(2;5;3)$, $M_2(3;7;4)$, $M_3(-5;5;-1)$, $M_4(-4;-3;0)$.

Решение.

$\overrightarrow{M_1M_2} = (1;2;1)$, $\overrightarrow{M_1M_3} = (-7;0;-4)$,

$\overrightarrow{M_1M_4} = (-6;-8;-3)$.

2. Вычислим смешанное произведение этих векторов:

$$(\overrightarrow{M_1M_2} \times \overrightarrow{M_1M_3}) \cdot \overrightarrow{M_1M_4}$$

Смешанное произведение векторов

Пример:

Выяснить, лежат ли в одной плоскости точки $M_1(2;5;3)$, $M_2(3;7;4)$, $M_3(-5;5;-1)$, $M_4(-4;-3;0)$.

Решение.

$\overrightarrow{M_1M_2} = (1;2;1)$, $\overrightarrow{M_1M_3} = (-7;0;-4)$,

$\overrightarrow{M_1M_4} = (-6;-8;-3)$.

2. Вычислим смешанное произведение этих векторов:

$$(\overrightarrow{M_1M_2} \times \overrightarrow{M_1M_3}) \cdot \overrightarrow{M_1M_4} = \begin{vmatrix} 1 & 2 & 1 \\ -7 & 0 & -4 \\ -6 & -8 & -3 \end{vmatrix}$$

Смешанное произведение векторов

Пример:

Выяснить, лежат ли в одной плоскости точки $M_1(2;5;3)$, $M_2(3;7;4)$, $M_3(-5;5;-1)$, $M_4(-4;-3;0)$.

Решение.

$\overrightarrow{M_1M_2} = (1;2;1)$, $\overrightarrow{M_1M_3} = (-7;0;-4)$,

$\overrightarrow{M_1M_4} = (-6;-8;-3)$.

2. Вычислим смешанное произведение этих векторов:

$$(\overrightarrow{M_1M_2} \times \overrightarrow{M_1M_3}) \cdot \overrightarrow{M_1M_4} = \begin{vmatrix} 1 & 2 & 1 \\ -7 & 0 & -4 \\ -6 & -8 & -3 \end{vmatrix} = 30$$

Смешанное произведение векторов

Пример:

Выяснить, лежат ли в одной плоскости точки $M_1(2;5;3)$, $M_2(3;7;4)$, $M_3(-5;5;-1)$, $M_4(-4;-3;0)$.

Решение.

$\overrightarrow{M_1M_2} = (1;2;1)$, $\overrightarrow{M_1M_3} = (-7;0;-4)$,

$\overrightarrow{M_1M_4} = (-6;-8;-3)$.

2. Вычислим смешанное произведение этих векторов:

$$(\overrightarrow{M_1M_2} \times \overrightarrow{M_1M_3}) \cdot \overrightarrow{M_1M_4} = \begin{vmatrix} 1 & 2 & 1 \\ -7 & 0 & -4 \\ -6 & -8 & -3 \end{vmatrix} = 30 \neq 0.$$

Смешанное произведение векторов

Пример:

Выяснить, лежат ли в одной плоскости точки $M_1(2;5;3)$, $M_2(3;7;4)$, $M_3(-5;5;-1)$, $M_4(-4;-3;0)$.

Решение.

Отсюда на основании геометрического свойства смешанного произведения делаем вывод, что векторы $\overrightarrow{M_1M_2}$, $\overrightarrow{M_1M_3}$, $\overrightarrow{M_1M_4}$ не являются компланарными,

Смешанное произведение векторов

Пример:

Выяснить, лежат ли в одной плоскости точки $M_1(2;5;3)$, $M_2(3;7;4)$, $M_3(-5;5;-1)$, $M_4(-4;-3;0)$.

Решение.

Отсюда на основании геометрического свойства смешанного произведения делаем вывод, что векторы $\overrightarrow{M_1M_2}$, $\overrightarrow{M_1M_3}$, $\overrightarrow{M_1M_4}$ не являются компланарными, т.е не лежат в одной плоскости.

Смешанное произведение векторов

Пример:

Выяснить, лежат ли в одной плоскости точки $M_1(2;5;3)$, $M_2(3;7;4)$, $M_3(-5;5;-1)$, $M_4(-4;-3;0)$.

Решение.

Отсюда на основании геометрического свойства смешанного произведения делаем вывод, что векторы $\overrightarrow{M_1M_2}$, $\overrightarrow{M_1M_3}$, $\overrightarrow{M_1M_4}$ не являются компланарными, т.е не лежат в одной плоскости. Это значит, что точки M_1, M_2, M_3, M_4 также не лежат в одной плоскости.